1ère année formation musicale (niveau M)

1- Ecris le bon chiffre du bas dans chaque mesure :

Souviens-toi le chiffre du **bas** correspond à une valeur de note :

4 = 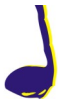 2 = 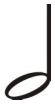 8= 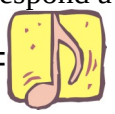

A 3 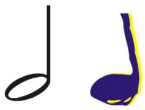	B 3 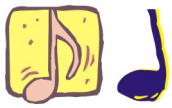
C 4 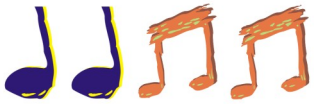	D 4 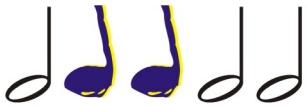
E 2 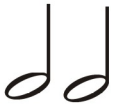	F 2 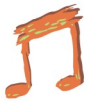

2-

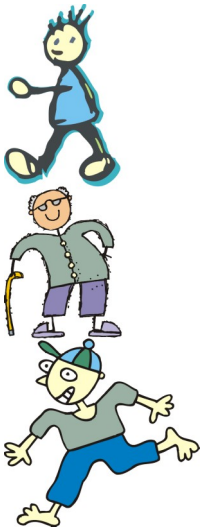

Image amusante :

Relie les tempis aux images qui te paraissent le plus juste :

Presto

Andante

Largo

Réponse exercice 1 : A-4 , B-8, C-4, D-2, E-2, F-8